1.

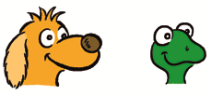

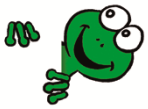

Ergänze den Steckbrief.

	Name	Anzahl der Ecken	Anzahl der Kanten
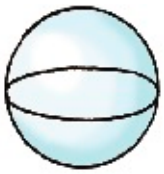			
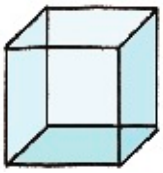			
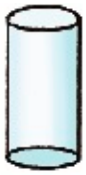			
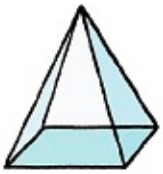			
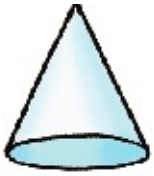			
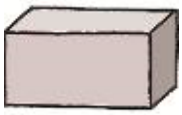			

© Österreichischer Bundesverlag Schulbuch GmbH & Co. KG, Wien 2016. Alle Rechte vorbehalten.

2.

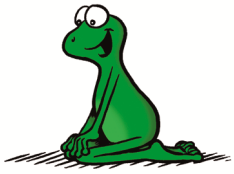

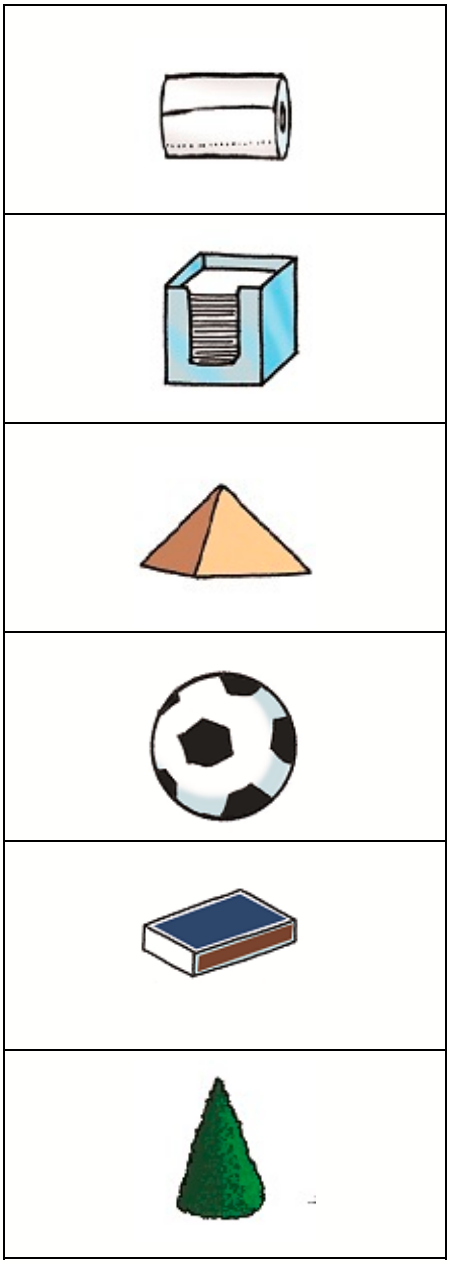

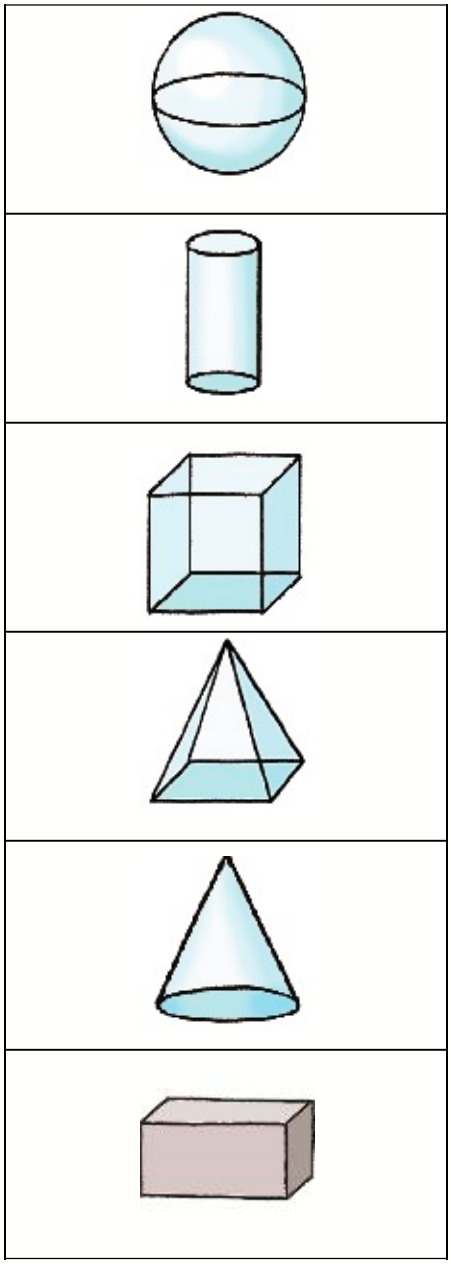

Ordne zu.

© Österreichischer Bundesverlag Schulbuch GmbH & Co. KG, Wien 2016. Alle Rechte vorbehalten.

1. Ergänze den Steckbrief.

	Name	Anzahl der Ecken	Anzahl der Kanten
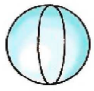	Kugel	0	0
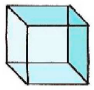	Würfel	8	12
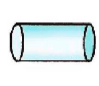	Zylinder	0	2
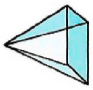	Pyramide	4	8
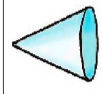	Kegel	0	1
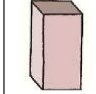	Quader	8	12

© Österreichischer Bundesverlag Schulbuch GmbH & Co. KG, Wien 2016. Alle Rechte vorbehalten.
Testen und Fördern: MiniMax Mathematik 3

1

Testen und Fördern

Förderblatt

Arbeiten mit Ebene und Raum

Körper

2.

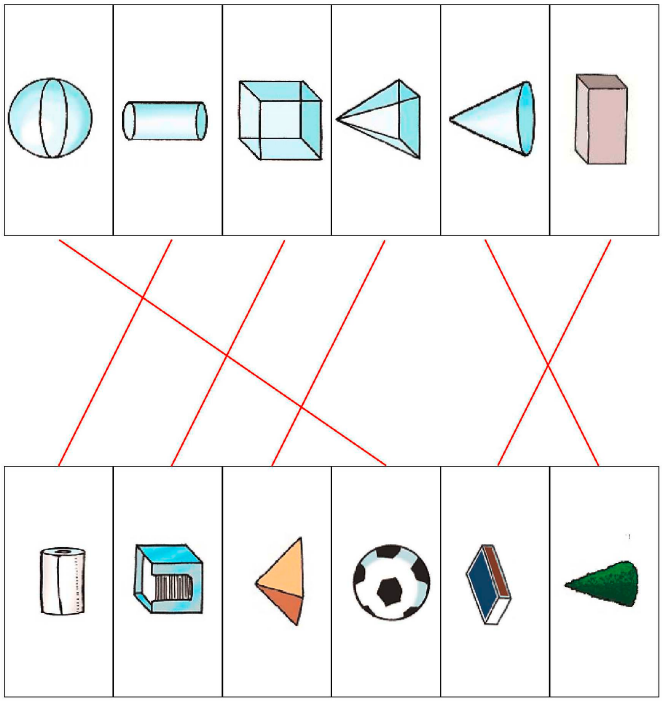

Ordne zu.

© Österreichischer Bundesverlag Schulbuch GmbH & Co. KG, Wien 2016. Alle Rechte vorbehalten.
Testen und Fördern: MiniMax Mathematik 3

2

© Österreichischer Bundesverlag Schulbuch GmbH & Co. KG, Wien 2016. Alle Rechte vorbehalten.
Testen und Fördern: MiniMax Mathematik 3