1

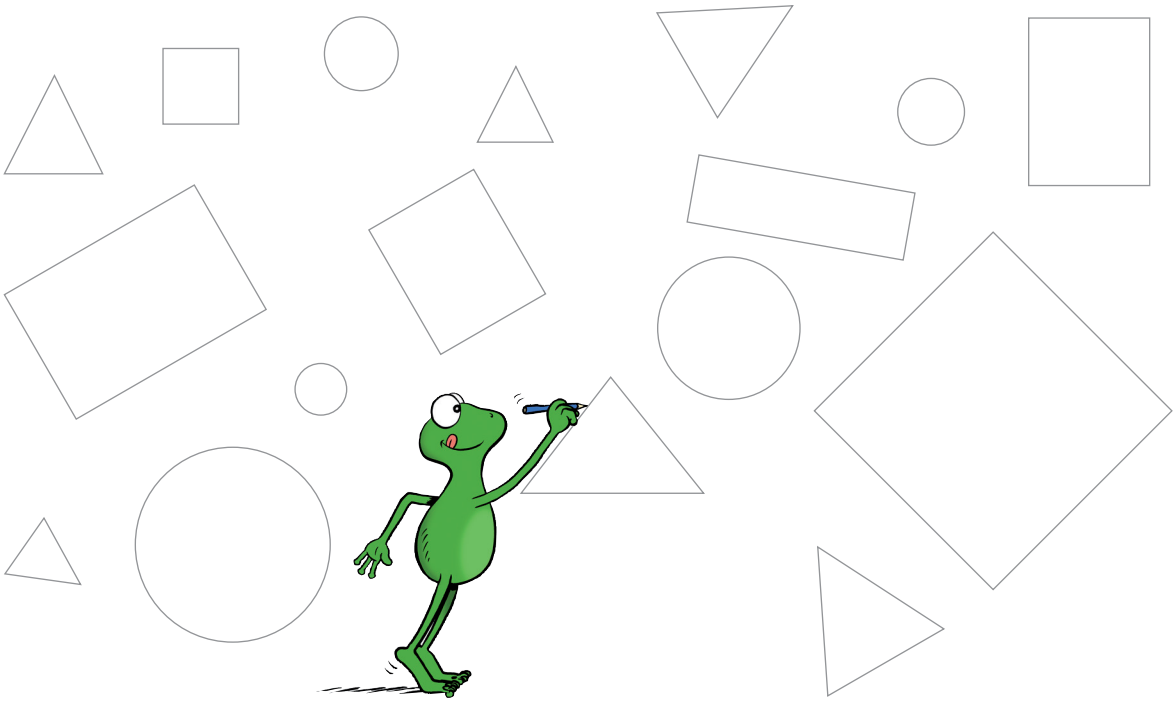

Male an:

2

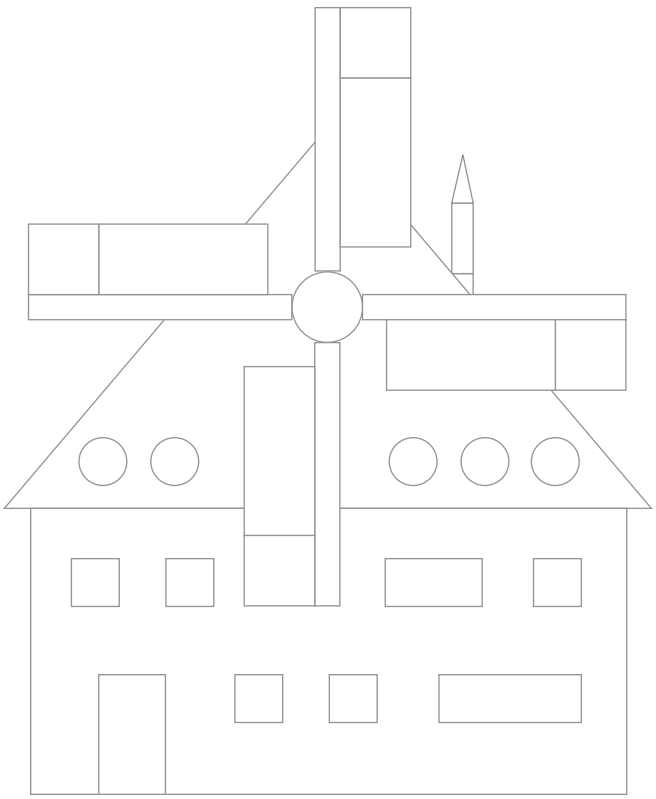

Male an:

© Österreichischer Bundesverlag Schulbuch GmbH & Co. KG, Wien 2014. Alle Rechte vorbehalten.
Testen und Fördern: MiniMax 1

1

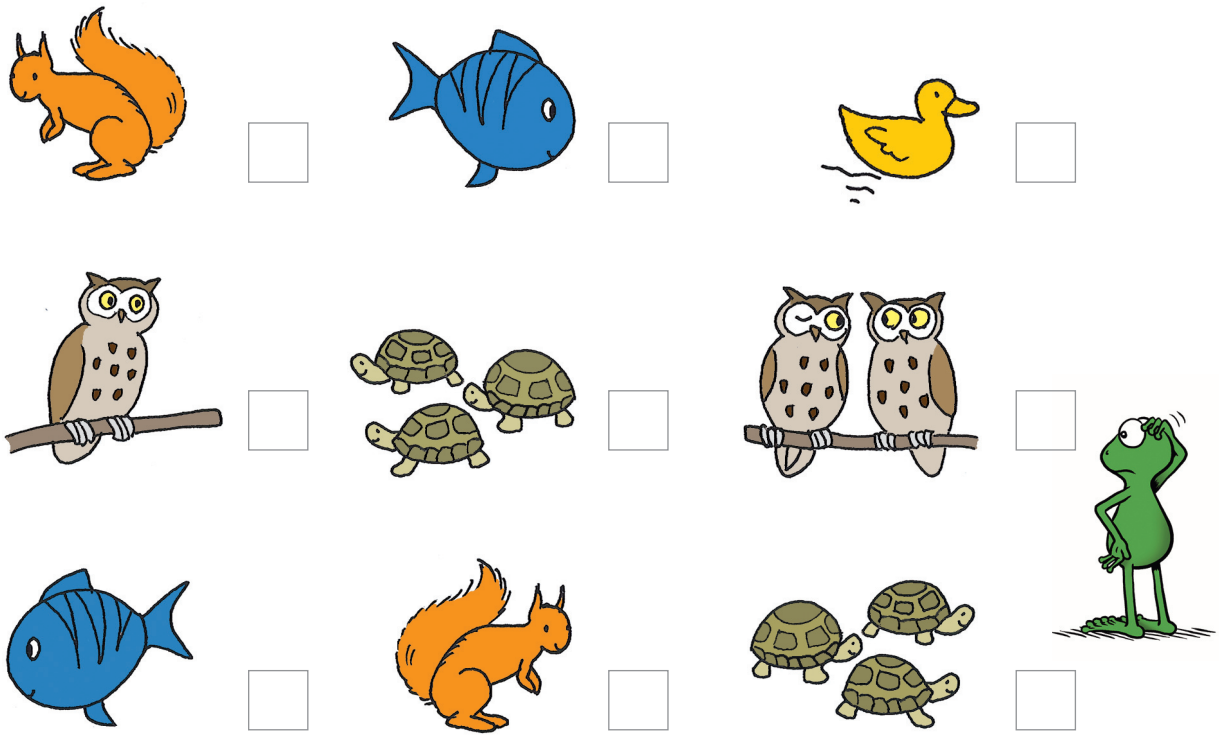

Schauen die Tiere nach **r**echts oder **l**inks ?

2

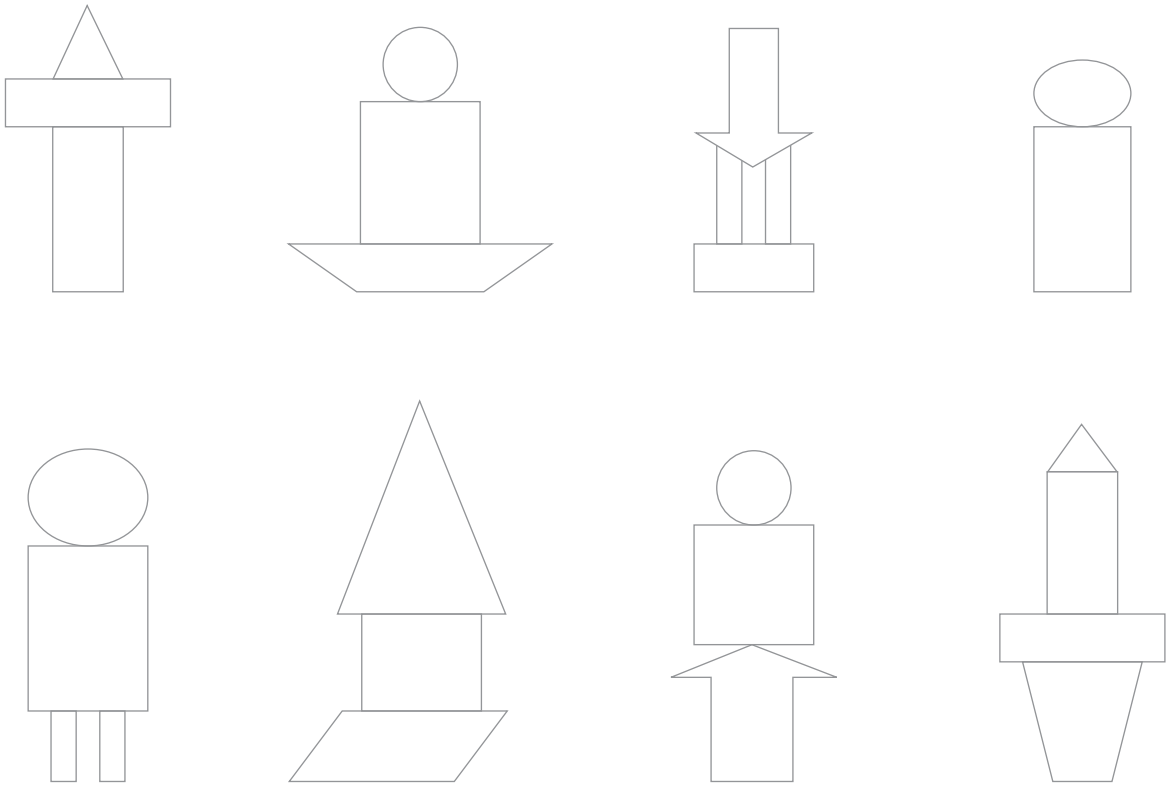

Was ist oben , was ist unten ? Male an.

© Österreichischer Bundesverlag Schulbuch GmbH & Co. KG, Wien 2014. Alle Rechte vorbehalten.

1 Zeichne die Muster weiter.

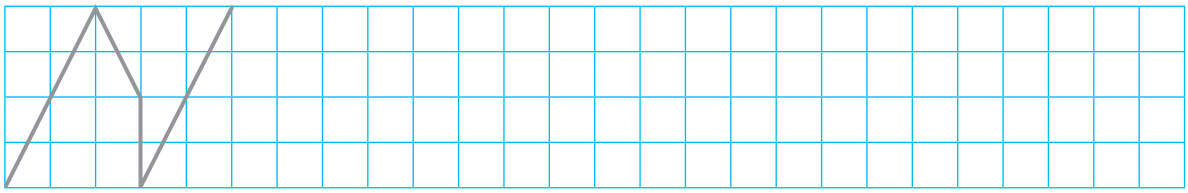

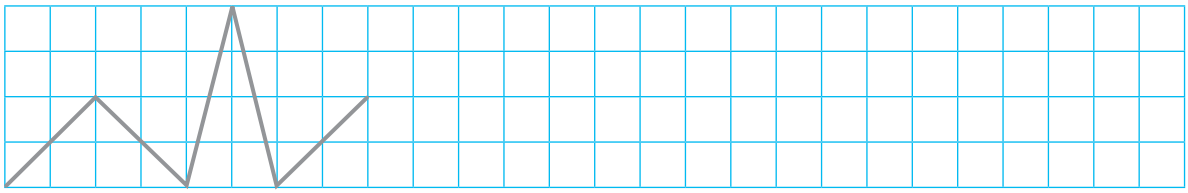

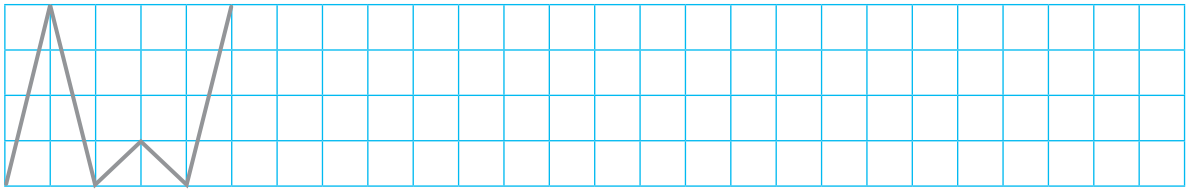

2 Setze fort.

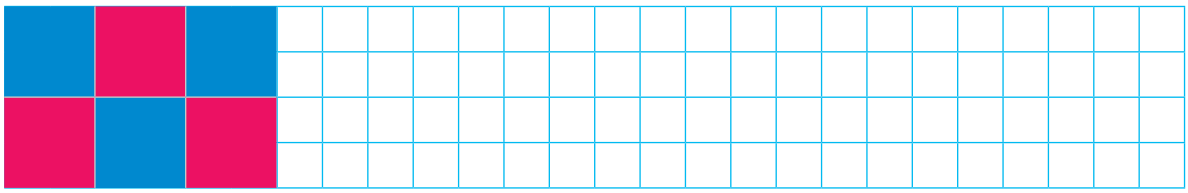

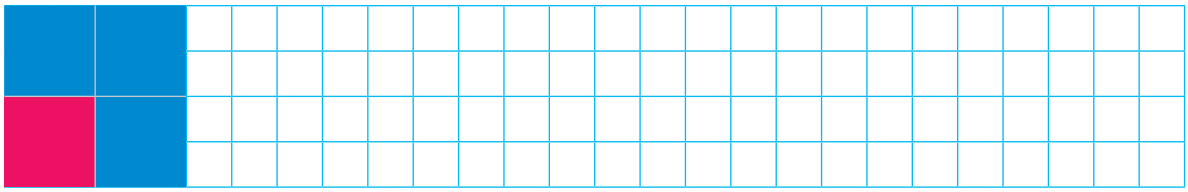

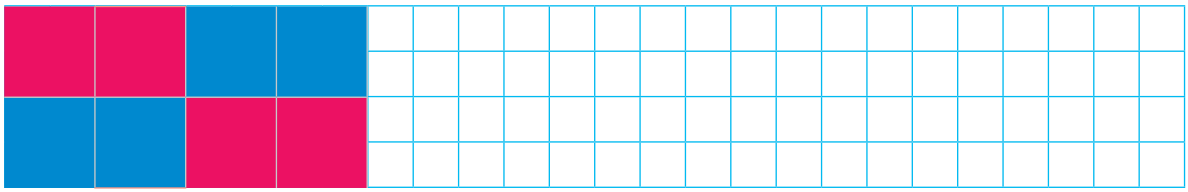

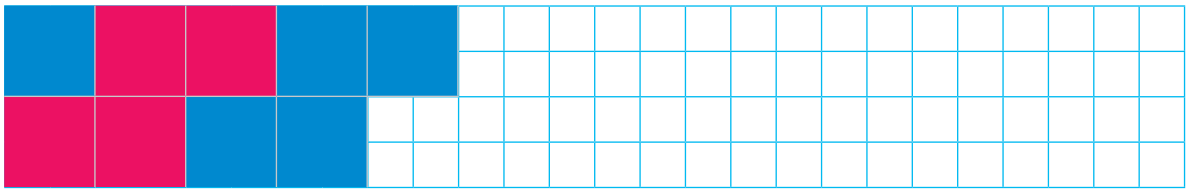

© Österreichischer Bundesverlag Schulbuch GmbH & Co. KG, Wien 2014. Alle Rechte vorbehalten.
Testen und Fördern: MiniMax 1

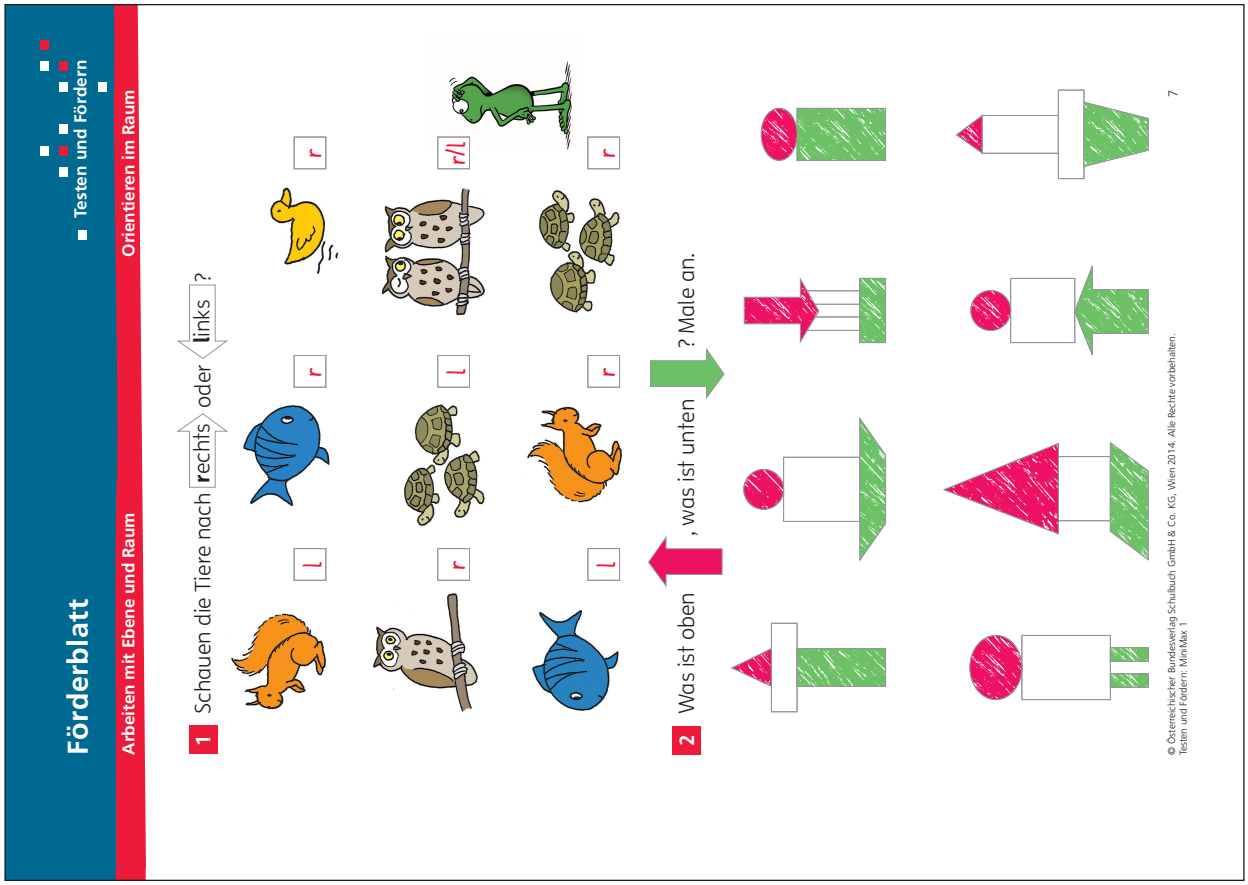

Testen und Fördern

Förderblatt

Arbeiten mit Ebene und Raum

Orientieren im Raum

1 Schauen die Tiere nach rechts oder links ?

l r r r/l l r l r

2 Was ist oben , was ist unten ? Male an.

7

© Österreichischer Bundesverlag Schulbuch GmbH & Co. KG, Wien 2014. Alle Rechte vorbehalten.
Testen und Fördern: MiniMax 1

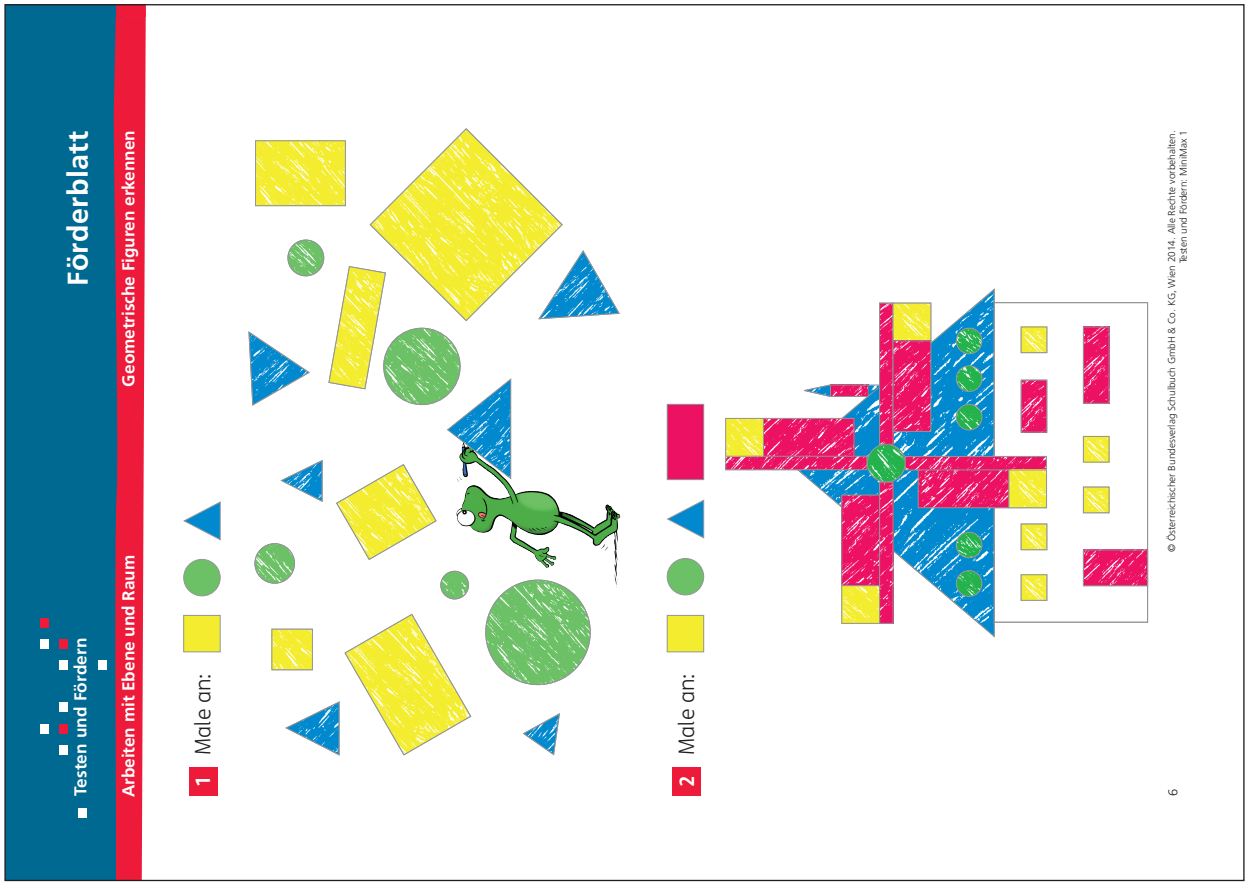

Testen und Fördern

Förderblatt

Arbeiten mit Ebene und Raum

Geometrische Figuren erkennen

1 Male an:

2 Male an:

6

© Österreichischer Bundesverlag Schulbuch GmbH & Co. KG, Wien 2014. Alle Rechte vorbehalten.
Testen und Fördern: MiniMax 1

© Österreichischer Bundesverlag Schulbuch GmbH & Co. KG, Wien 2014. Alle Rechte vorbehalten.
Testen und Fördern: MiniMax 1

Testen und Fördern

Förderblatt

Arbeiten mit Ebene und Raum

Muster

1

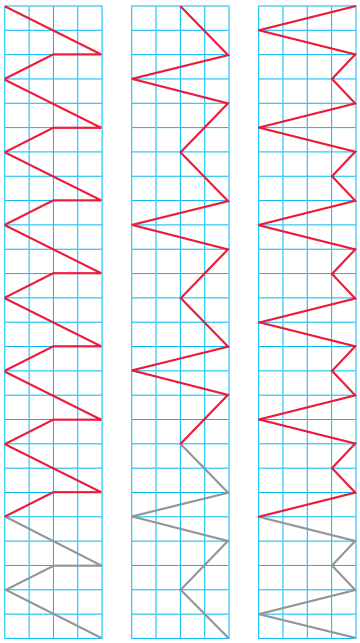

Zeichne die Muster weiter.

2

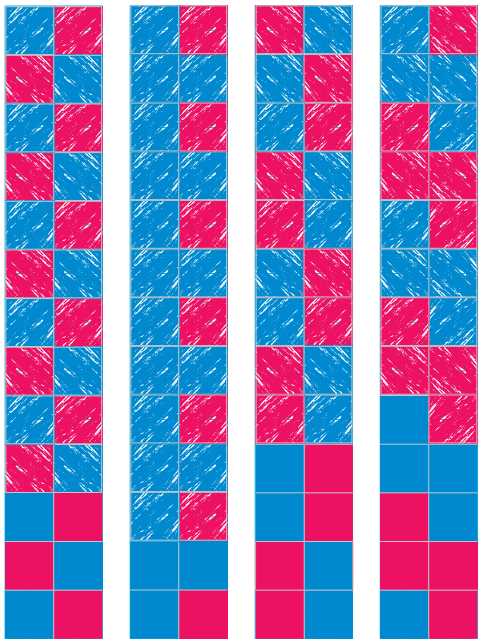

Setze fort.

© Österreichischer Bundesverlag Schulbuch GmbH & Co. KG, Wien 2014. Alle Rechte vorbehalten.
Testen und Fördern: MiniMax 1

© Österreichischer Bundesverlag Schulbuch GmbH & Co. KG, Wien 2014. Alle Rechte vorbehalten.
Testen und Fördern: MiniMax 1