Textilfasern und Kunststoffe

Arbeitsblatt Plus

1. Plastomere, Duromere und Elastomere

Vervollständige die Tabelle. Dafür musst du zuerst herausfinden, welche Grafik zu welchem Kunststoff gehört.

Name			
Grafik	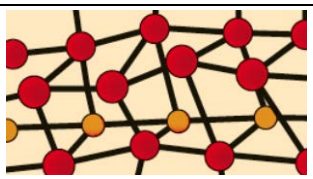	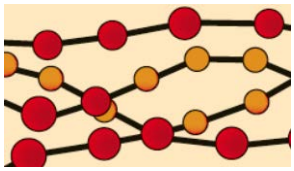	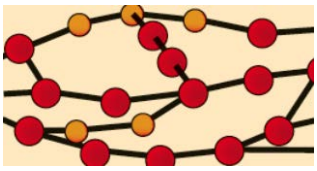
Aufbau			
Eigenschaft bei normaler Temperatur			
Eigenschaft bei erhöhter Temperatur			
Beispiele			

© Österreichischer Bundesverlag Schulbuch GmbH & Co. KG, Wien 2016 | www.oebv.at | Impuls Chemie SB 4 | ISBN: 978-3-209-08265-7
Alle Rechte vorbehalten. Von dieser Druckvorlage ist die Vervielfältigung für den eigenen Unterrichtsgebrauch gestattet.
Die Kopiergebühren sind abgegolten. Für Veränderungen durch Dritte übernimmt der Verlag keine Verantwortung.