Kapitel 24

Nr.	Lösung	Anmerkung
669	1) 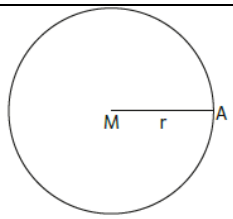	1) Konstruiere einen Kreis mit dem gegebenen Radius von 5 cm.
	2) 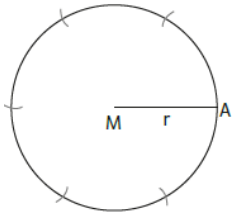	2) Schlage von A ausgehend die Länge des Radius r sechsmal ab.
	3) 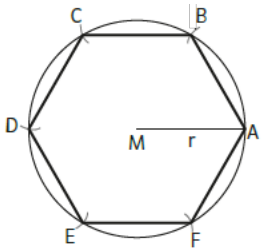	3) Verbinde die Punkte zu einem Sechseck. 4) Beschrifte das Sechseck vollständig.

Österreichischer Bundesverlag Schulbuch GmbH & Co. KG, Wien 2025. | www.oebv.at | Lösungswege 3 + E-Book | ISBN: 978-3-209-12253-7
Alle Rechte vorbehalten. Von dieser Druckvorlage ist die Vervielfältigung für den eigenen Unterrichtsgebrauch gestattet. Die Kopiergebühren sind abgegolten.
Für Veränderungen durch Dritte übernimmt der Verlag keine Verantwortung.